Сколько насекомых? Нарисуйте столько точек, сколько насекомых. Можно записать ответ цифрой.

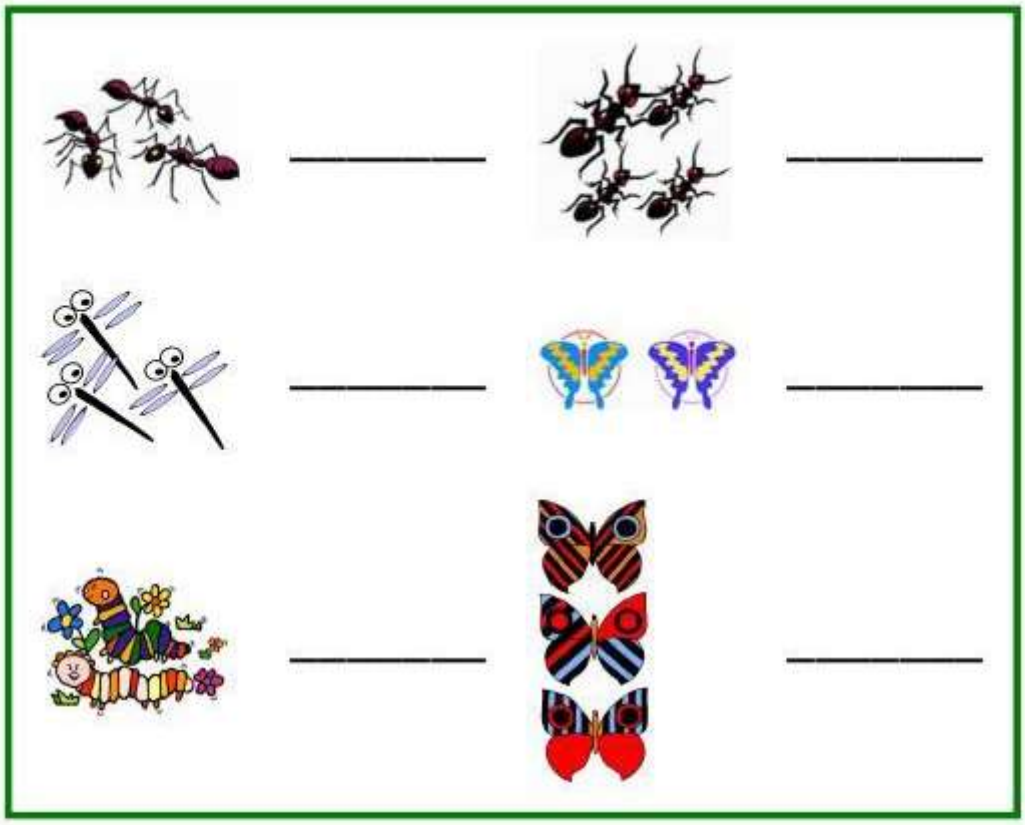

Стр. 1 из 1 30.06.2011 21:34